Matemática Pre-Universitaria

Conjuntos Numéricos Propiedades y Operaciones

Matricula: _____ Nombre: _____Grupo:_____

1. DETERMINA EL <u>MÁXIMO COMÚN DIVISOR</u>, EN RECUADRO QUE CORRESPONDA

Casos	**Máximo Común Divisor**
$\mathbf{15, 25}\ \boldsymbol{y}\ \mathbf{45}$	
$\mathbf{18, 24}\ \boldsymbol{y}\ \mathbf{36}$	
$\mathbf{30, 42}\ \boldsymbol{y}\ \mathbf{90}$	

2. DETERMINA EL <u>MINIMO COMÚN MULTIPLO</u>, EN RECUADRO QUE CORRESPONDA

Casos	Mínimo Común Múltiplo
$12, 18\ y\ 24$	
$10, 20\ y\ 40$	
$30, 45\ y\ 60$	

¡Qué fácil sacrificar a los que nos quieren; qué difícil sacrificar lo que se quiere! (J. Benavente)